
Kolik minut ?

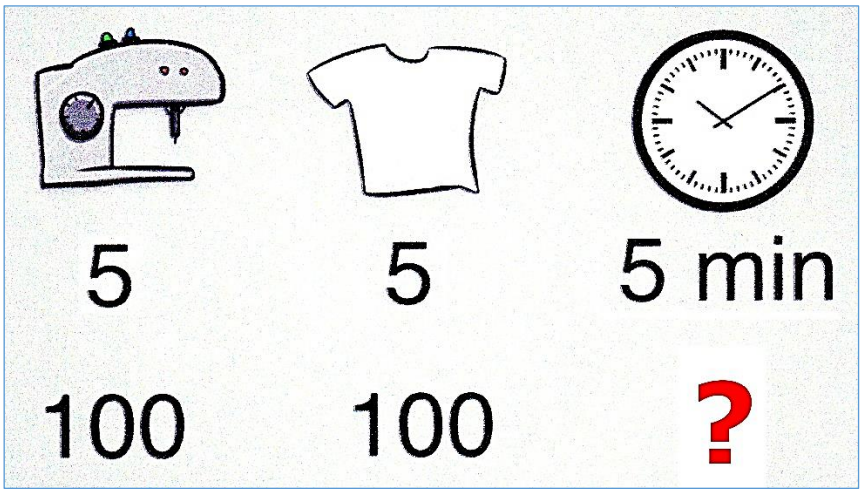

Pozor, na další stránce je nápověda.

Kolik minut ?

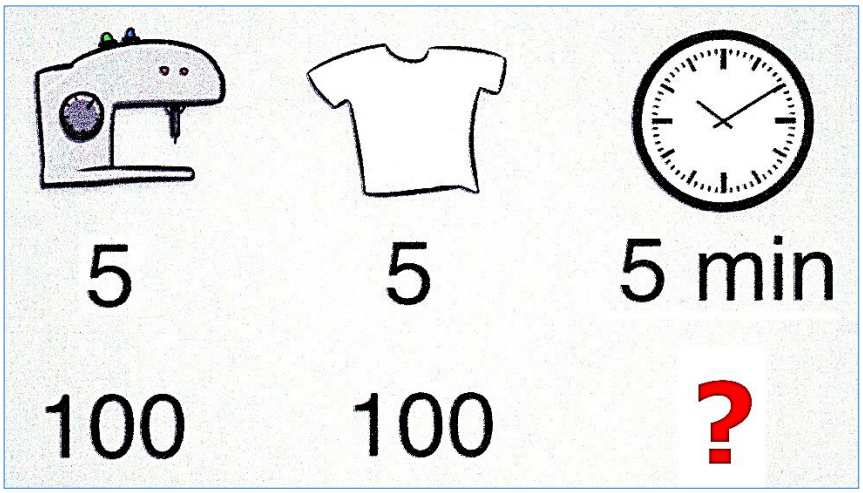

Nápověda

5 strojů ušije 5 triček za 5 minut.
Za kolik minut ušije 100 strojů 100 triček?

Pozor, na další stránce je řešení.

Kolik minut ?

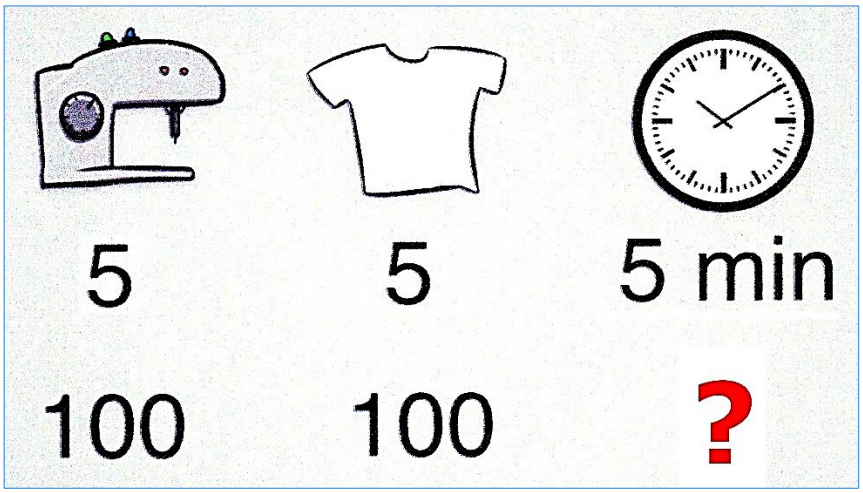

Řešení

5 minut

Odpověď

100 strojů ušije 100 triček za **5 minut**.
